التوالد عند النباتات
La reproduction chez les plantes

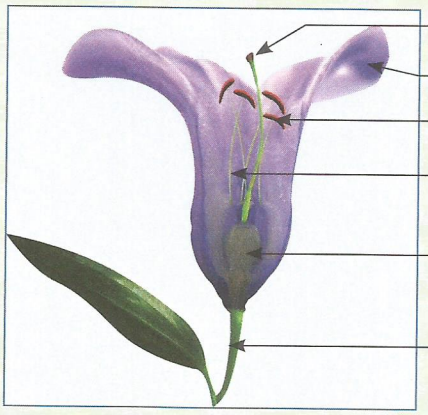

وث.1 *Les constituants de la fleur* – .....

1. *Pistile* .....
2. *Pétale* .....
3. *Anthère* .....
4. *Stylet* .....

} ..... *Etamine*

5. *Ovaire* .....
6. *Pédoncule* .....

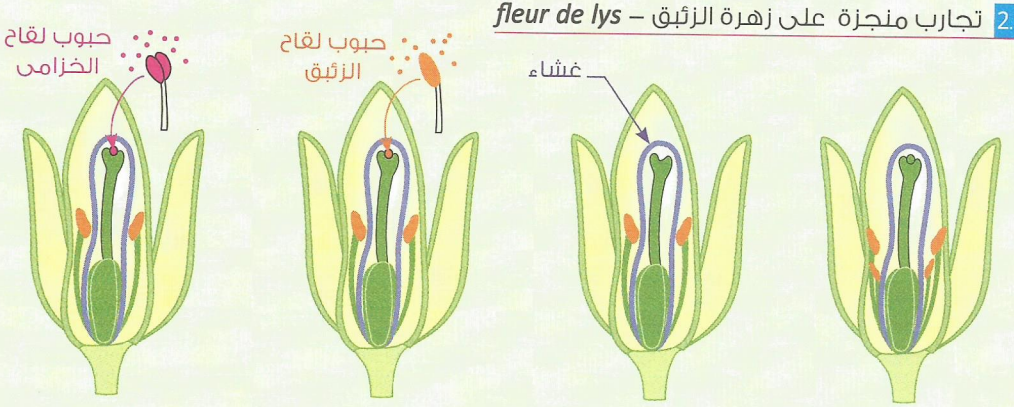

وث.2 تجارب منجزة على زهرة الزئبق – *fleur de lys*

1 - تتحول الزهرة إلى ثمرة

2 - لن تتحول الزهرة إلى ثمرة

3 - تتحول الزهرة إلى ثمرة

4 - لن تتحول الزهرة إلى ثمرة

◄ حلل الوثيقة 2. .....

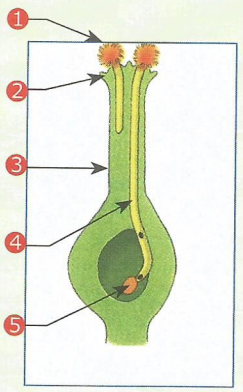

وث.3 .....

1. ..... *Grain de pollen*
2. ..... *Stigmate*
3. ..... *Style*
4. ..... *Tube pollinique*
5. ..... *Oeuf*

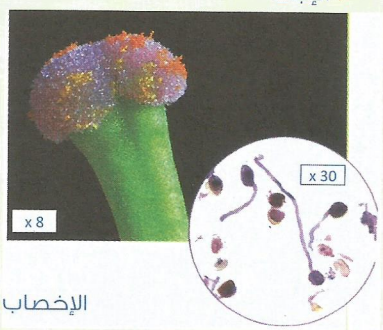

▼ الإنبات

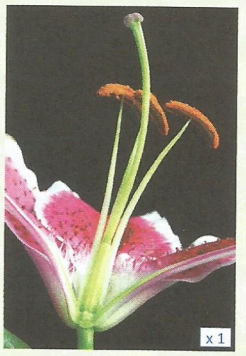

◄ الإخصاب

+ | inscription.ma

مراحل الإنبات عند النباتات
Les étapes de la gérmination chez les plantes

وث.1

قم بزرع بذور نبات الفاصوليا في قطن مبلل ثم تتبع مصير البذور مع مرور الأيام واستنتج أهم مراحل الإنبات.

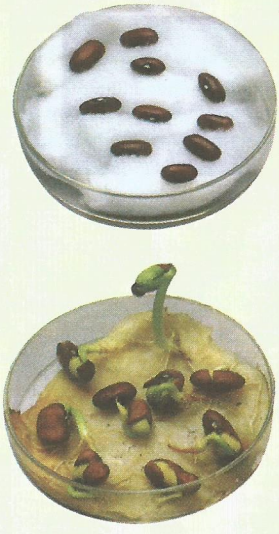

وث.2

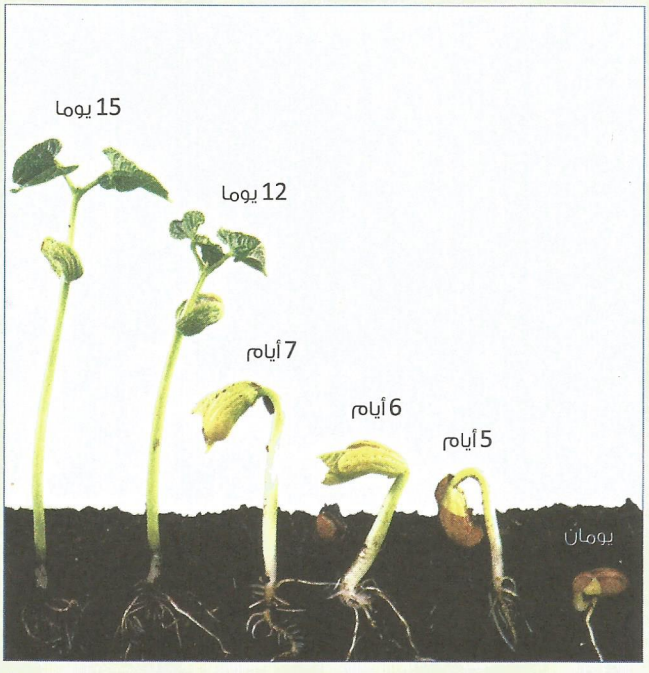

وث.3

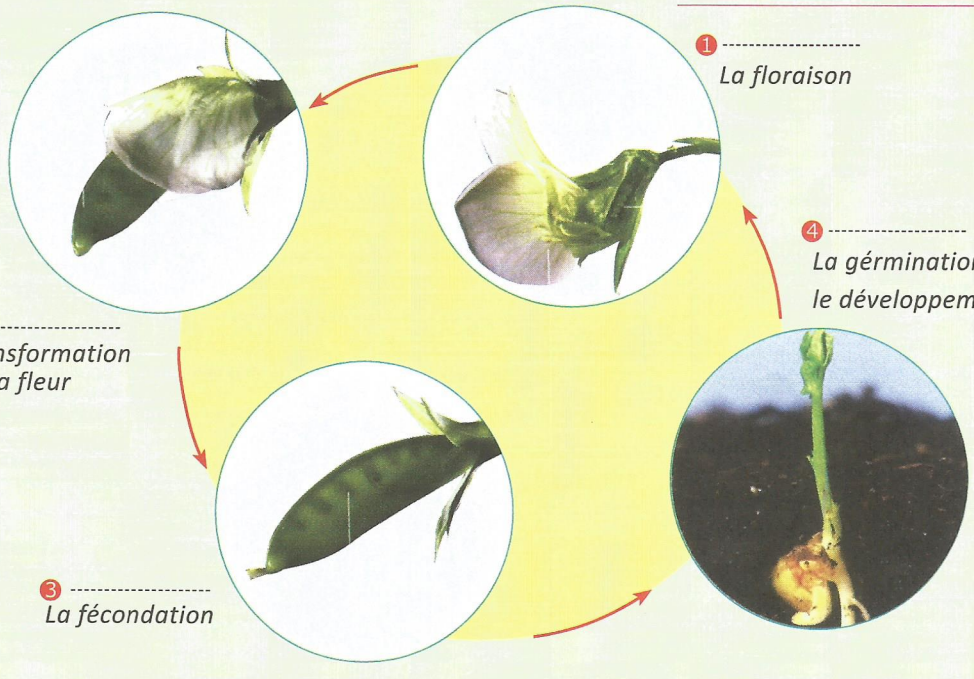

inscription.ma

نبات لازهري : الخنشار
Plante sans fleurs ex : la fougère

وث.1

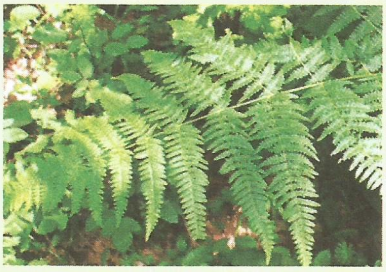

وث.2

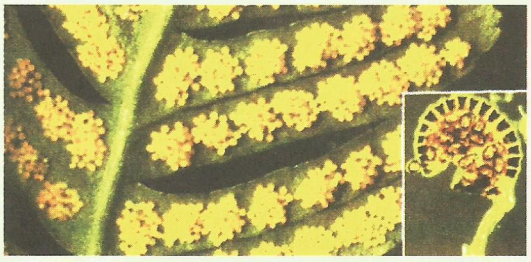

وث.3

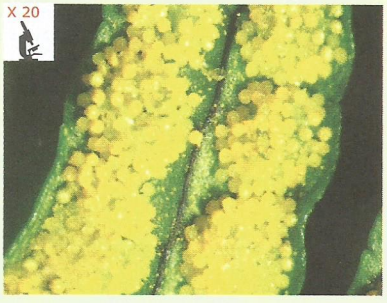

وث.4

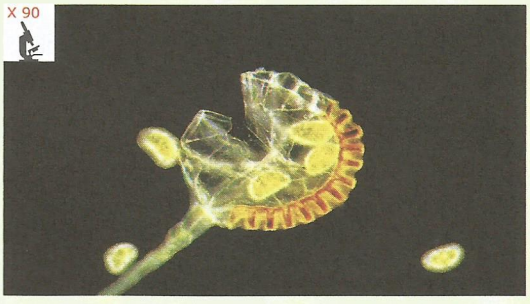

وث.5 دورة النمو عند الخنشار – *Cycle de développemet de la fougère*

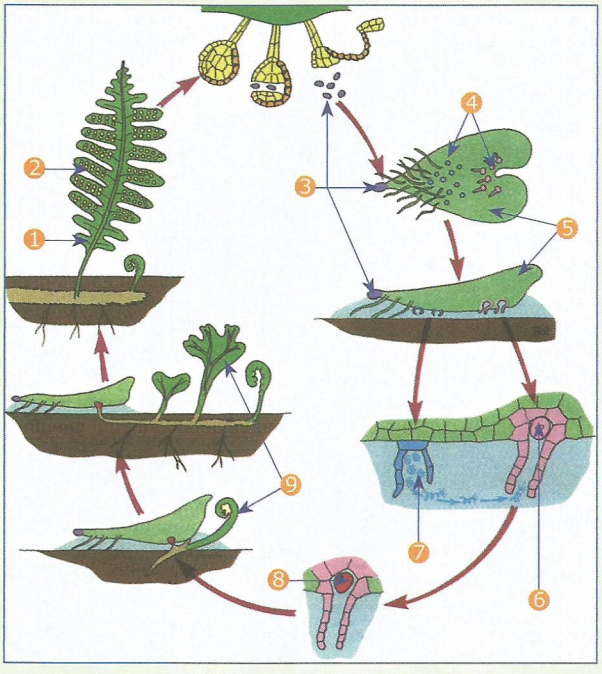

1- اعط الأسماءالمناسبة لأرقام الوثيقة.

1 .....

2 *Fougère adulte*

3 *Sporange*

4 *Spores*

5 *Orgenes reproducteurs*

6 *Prothalles jeunes*

7 *Gamête femelle*

8 *Gamête mâle*

9 *Oeuf*

Fougère jeune

2- حرر نصا تفسيريا لدورة النمو عند نبات الخنشار .

inscription.ma

التكاثر الإنباتي
La multiplication végétative

وث.1 التكاثر النباتي عن طريق الرئدات عند توث الأرض

La multiplication végétative : à partir des stolons

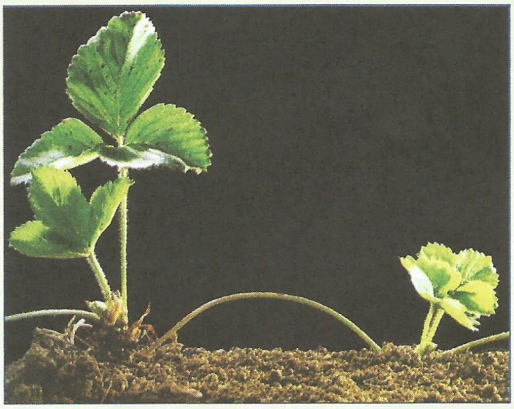

وث.2 التكاثر النباتي عن طريق الدرنات عند البطاطس

MV : à partir des tubercules

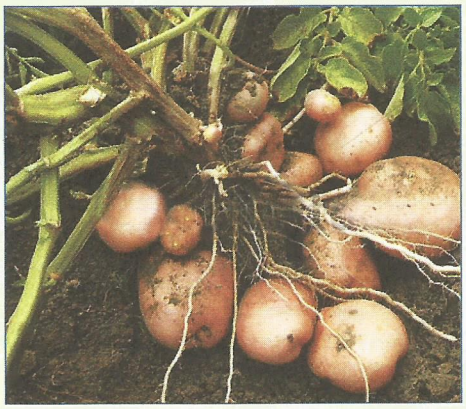

وث.3 نبتة الياقوتية ناتجة عن إنبات بصلتها

MV : à partir du bulbes

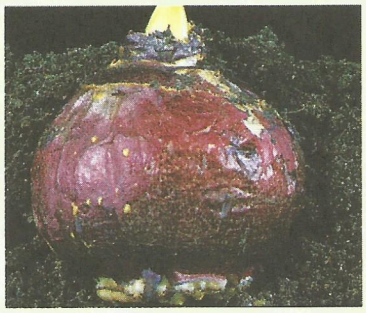

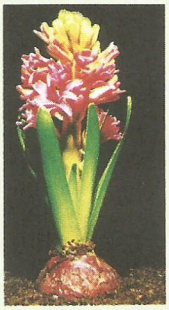

وث.4 التكاثر النباتي عن طريق الترقيد

MV : à partir du marcottage

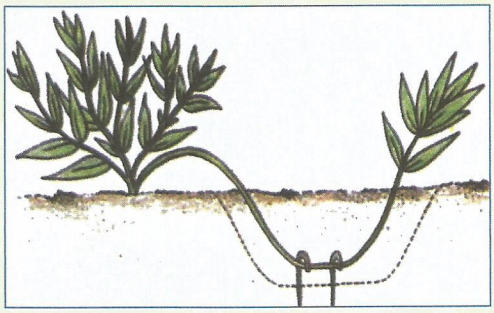

وث.5 التكاثر النباتي عن طريق التطعيم – ***MV : à partir du greffage***

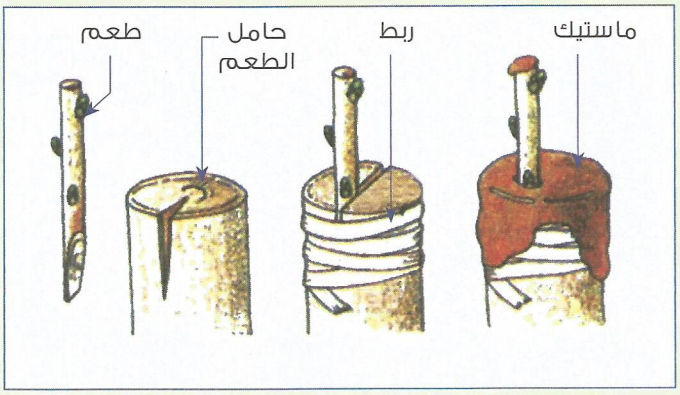

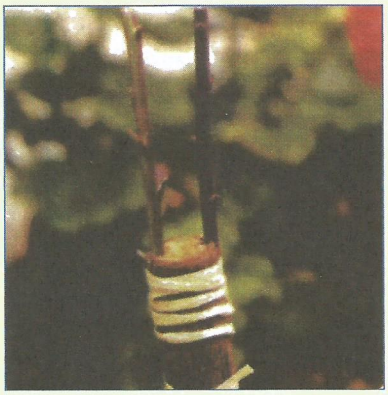

+ | inscription.ma

تمرين 1

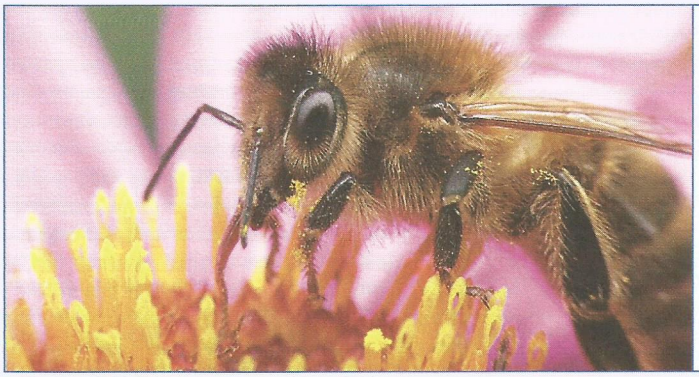

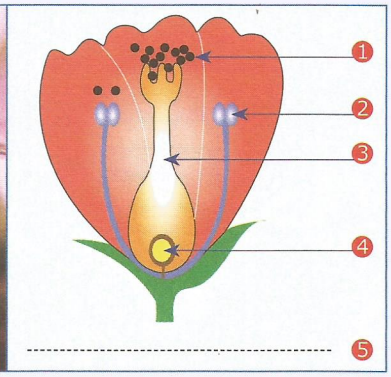

تزور أعداد كثيرة من الحشرات الأزهار من أجل التغذية على حبوب لقاحها أو رحيقها مما يُسهل عملية الأبر.

▲ نحلة تجمع غذاءها من الزهرة.

1- تعرف الأعضاء التي تنتج الأمشاج الذكرية والأعضاء التي تنتج الأمشاج الأنثوية :

.....

2- صف المسار الذي تسلكه الأمشاج الذكرية لإخصاب الأمشاج الأنثوية :

.....

3- سمّ الحبيبات الصفراء الملتصقة بالأرجل الخلفية للنحلة : .....

4- فسر كيف تلعب الحشرات دورا هاما في التكاثر عند النباتات الزهرية :

.....

تمرين 2

1- قارن بين درنة البطاطس المهيأة للإستهلاك ودرنة البطاطس المهيأة للزرع.

.....

.....

.....

.....

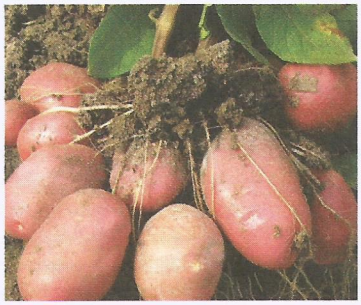

▲ درنات البطاطس مهيأة للإستهلاك

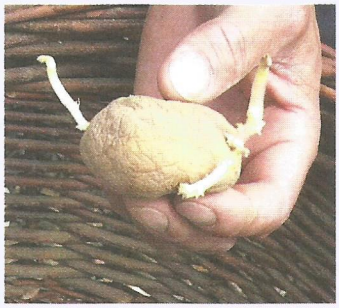

▲ درنة البطاطس مهيأة للزرع

.....

.....

2- استنتج نوع التكاثر عند البطاطس :

.....

.....

+ | inscription.ma